Hvussu nógv geva vatnrættu
og loddrættu linjur tilsamans

1.

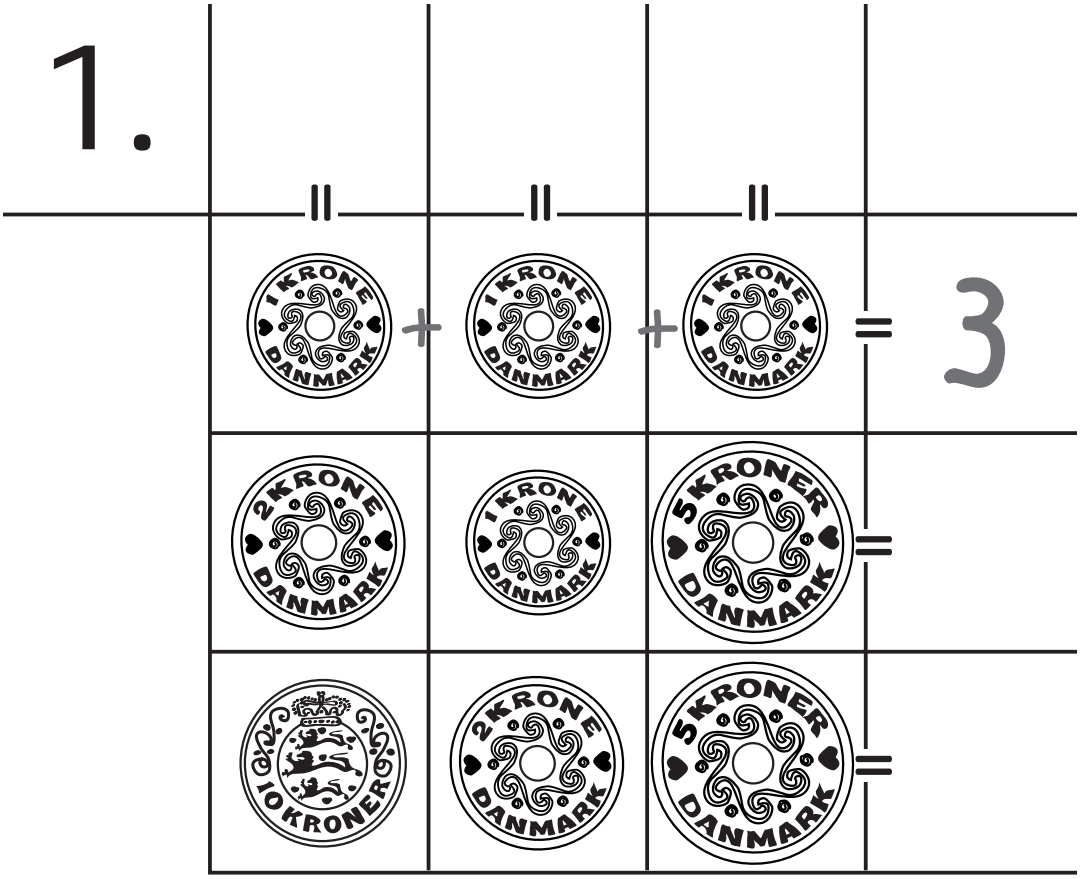

2.

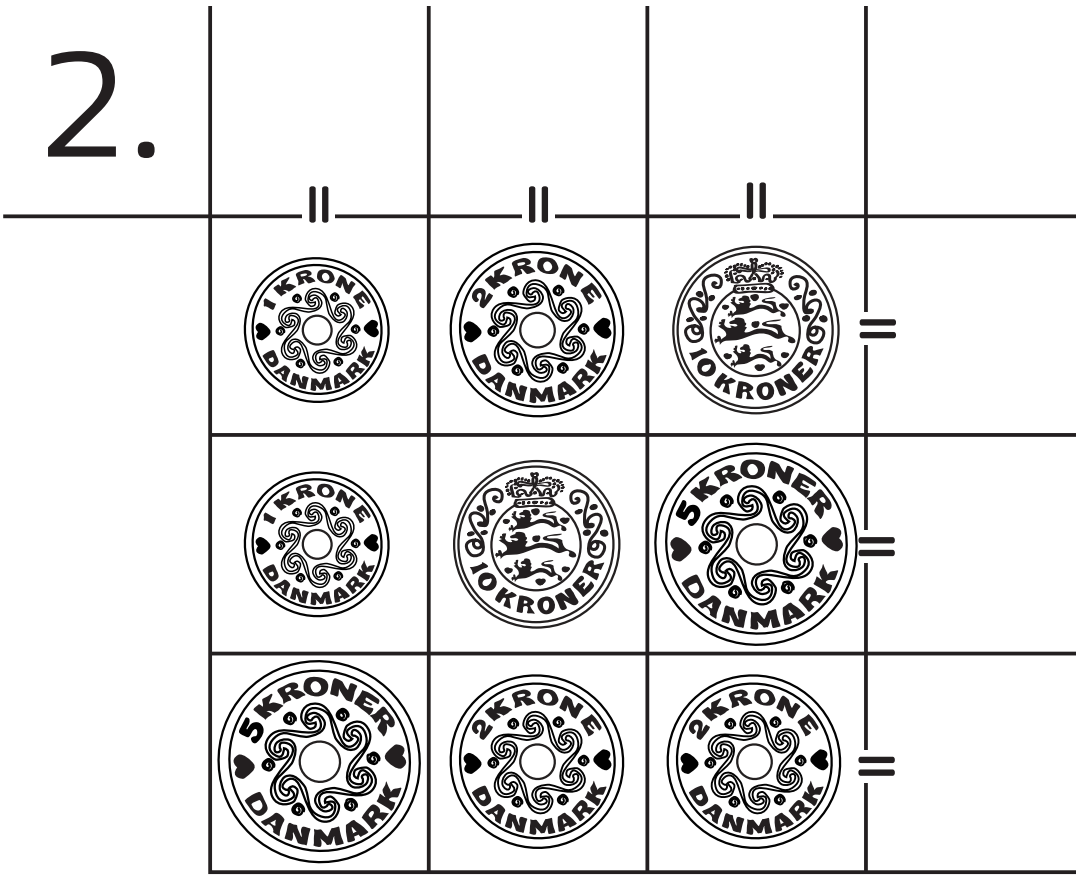